Занятие 1

1

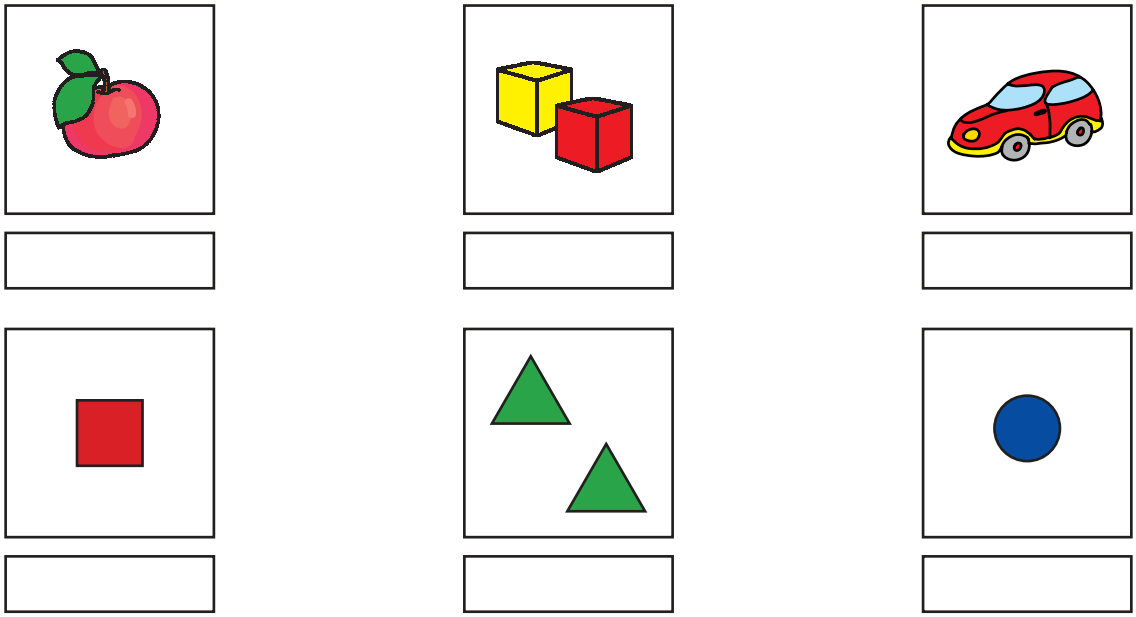

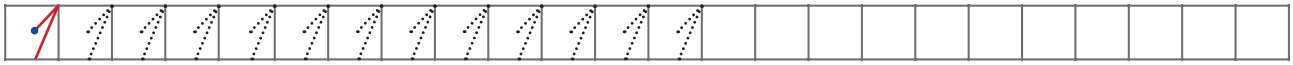

Нарисуй под каждой картинкой столько кружков, сколько на ней предметов или геометрических фигур. Обведи цифры 1 по точкам и напиши их в каждой клетке.

2

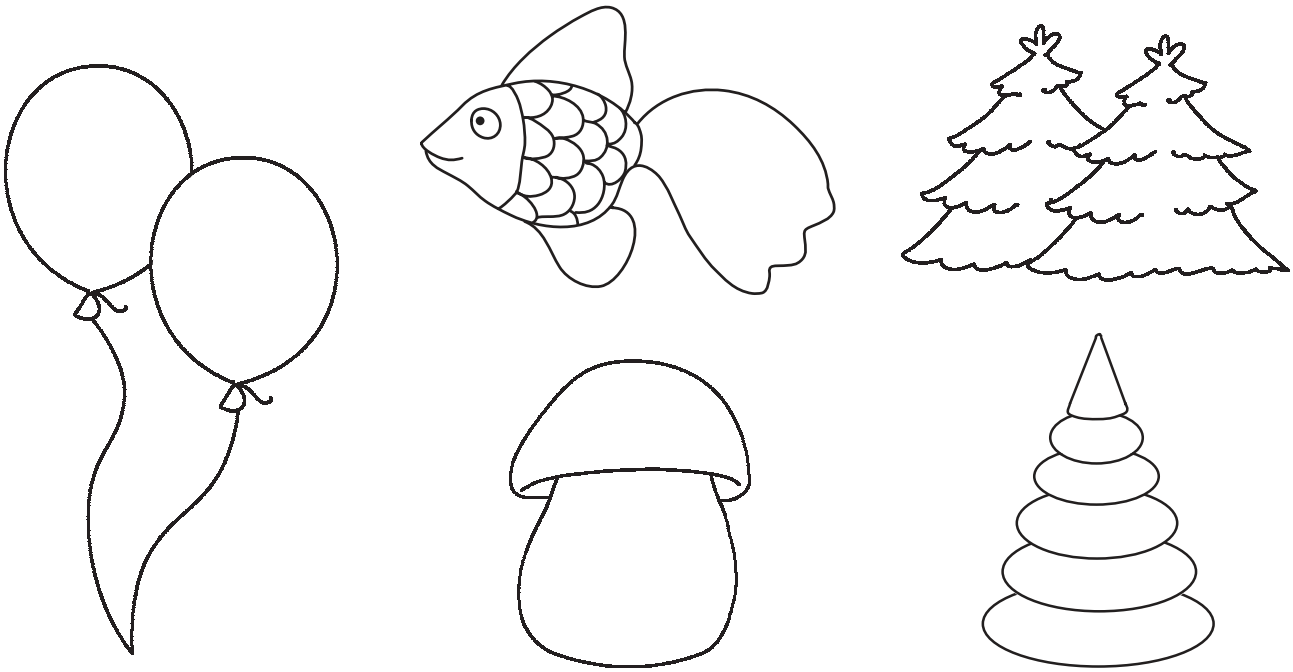

Раскрась только те предметы, которых по одному. Какие предметы ты раскрасил(а)?

Занятие 2

1

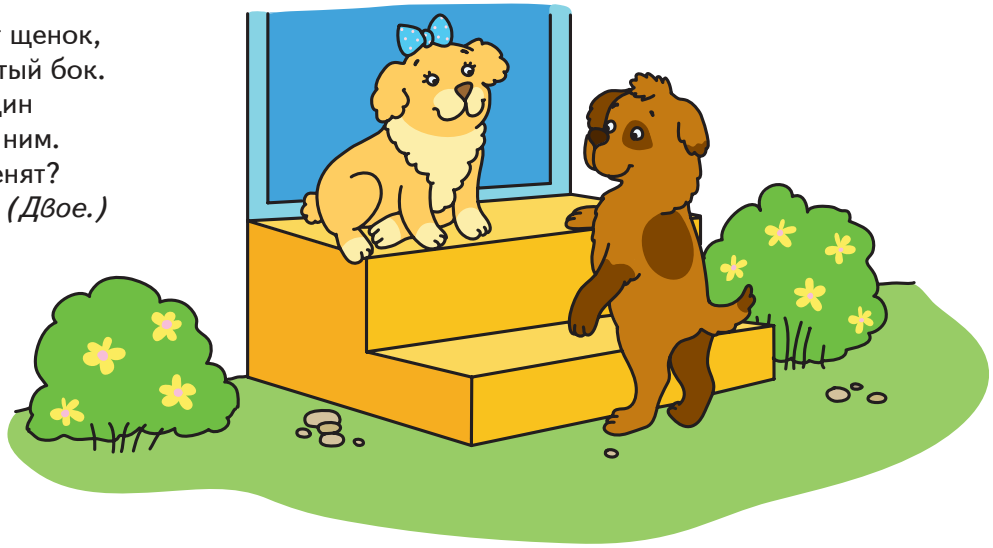

Отгадай загадку. Напиши, как получилось число два, используя знаки «+» (плюс) и «=» (равно). Обведи цифры 2 по точкам и напиши их в каждой клетке.

На крыльце сидит щенок,
Греет свой пушистый бок.
Прибежал еще один
И уселся рядом с ним.
Сколько стало щенят?
(Двое.)

+ =

□ ○ □ ○ □

2 2 2 2 2 2 2 2 2 2 2 2 2

2

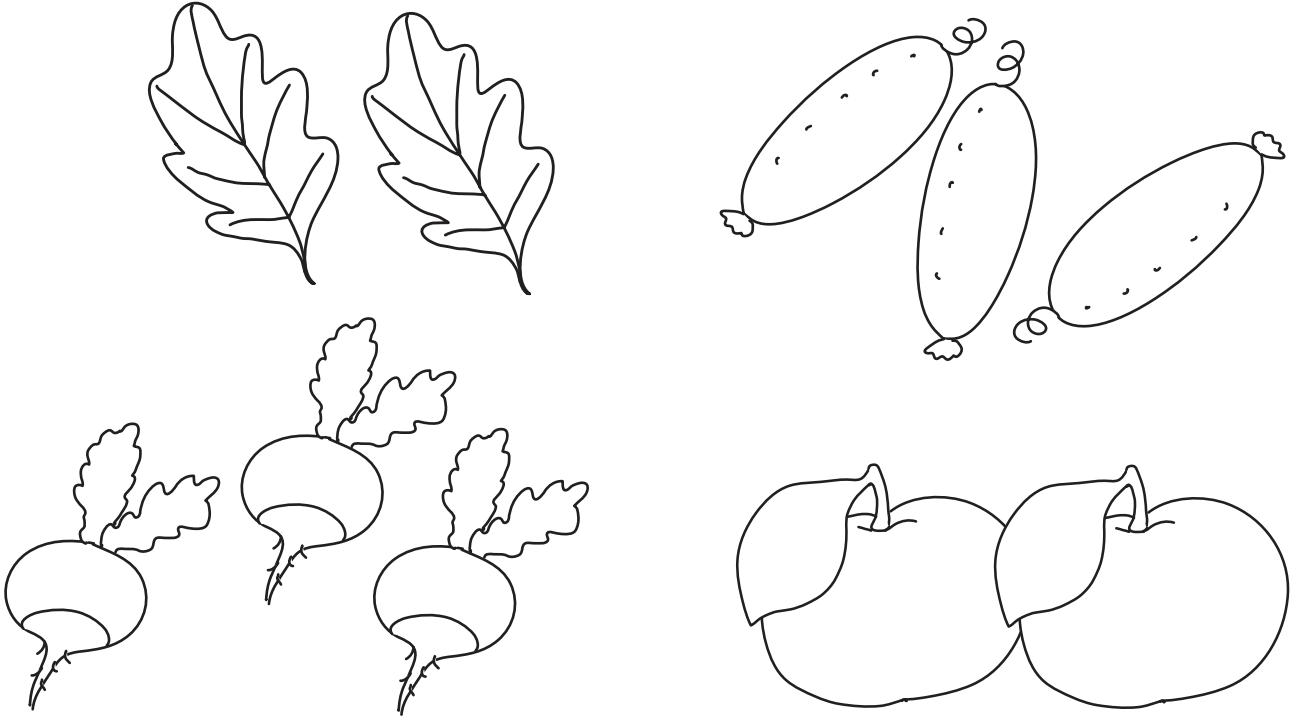

Раскрась только те предметы, которых по два.

Занятие 3

1

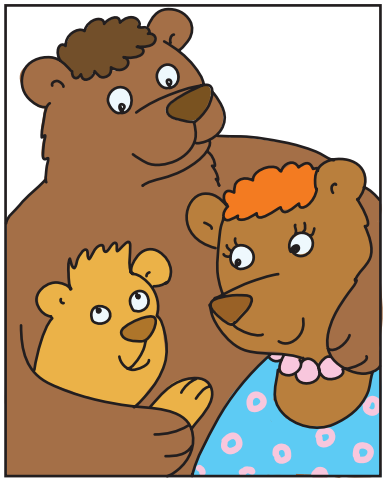

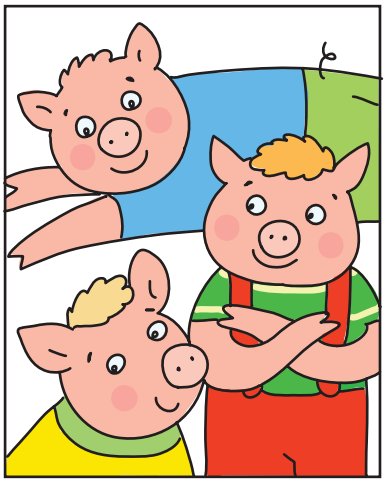

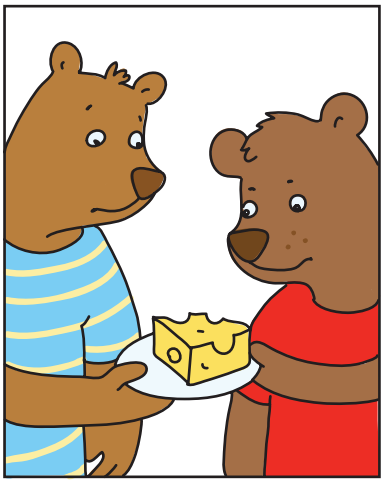

В каждом прямоугольнике нарисуй столько кружков, сколько животных на картинке. Обведи цифры 3 по точкам и напиши их в каждой клетке.

3 3 3 3 3 3 3 3 3 3 3 3 3 3

2 Нарисуй в каждом прямоугольнике шарики, чтобы их количество соответствовало цифре под ним.

3 1 2

Занятие 4

1

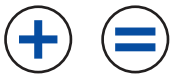

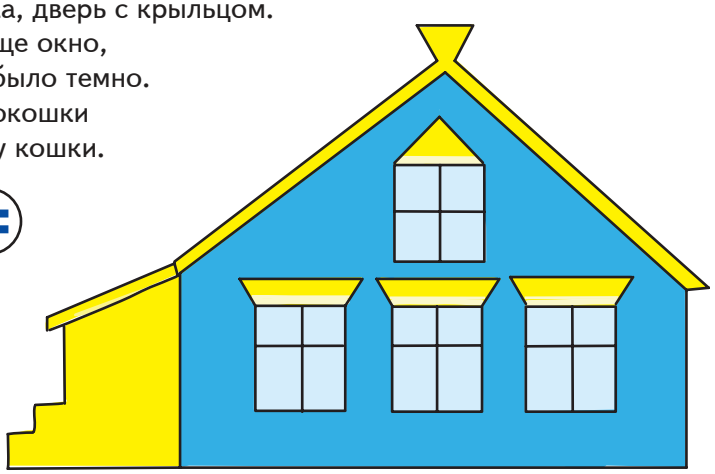

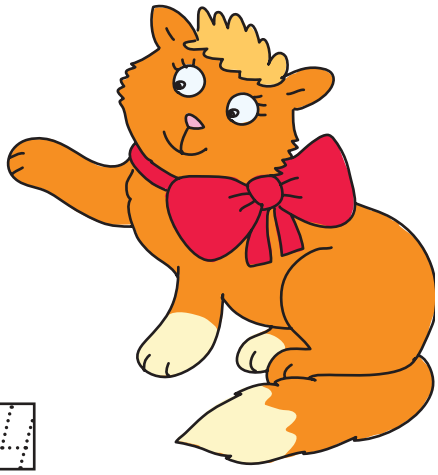

Послушай стихотворение. Составь задачу про окошки и запиши ее решение, используя знаки «+» (плюс) и «=» (равно). Обведи цифры 4 по точкам и напиши их в каждой клетке.

Я рисую кошкин дом:
Три окошка, дверь с крыльцом.
Наверху еще окно,
Чтобы не было темно.
Посчитай окошки
В домике у кошки.

□ ○ □ ○ □ 4

4 4 4 4 4 4 4 4 4 4 4 4 4

2

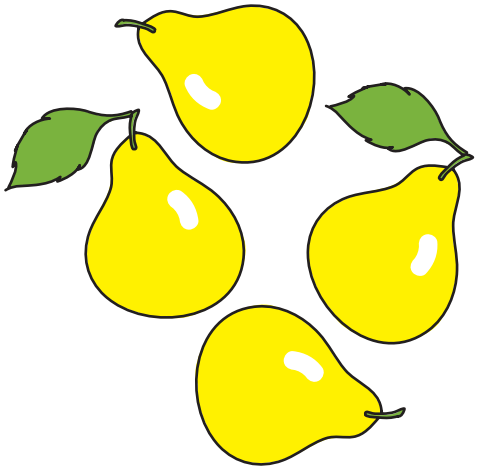

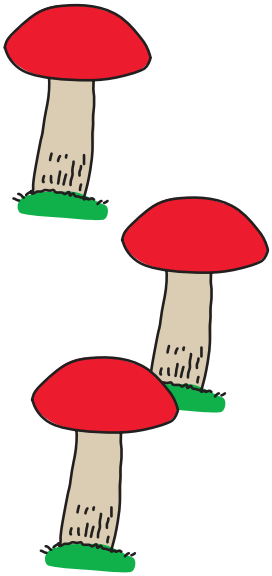

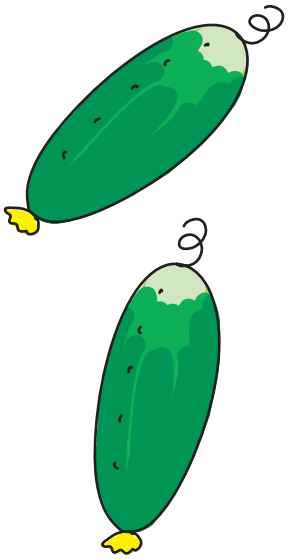

Напиши в квадрате под каждой группой предметов цифру, которая обозначает их количество.

□ □ □

Занятие 5

1

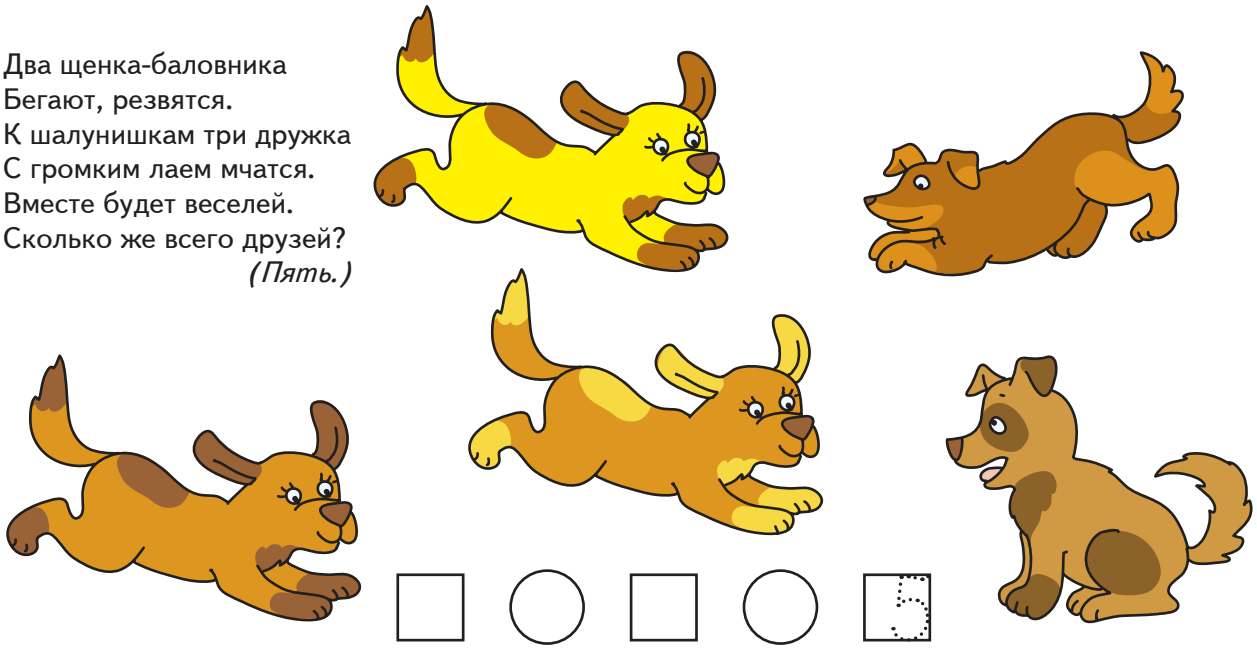

Отгадай загадку. Напиши, как получилось число пять. Обведи цифры 5 по точкам и напиши их в каждой клетке.

Два щенка-баловника
Бегают, резвятся.
К шалунишкам три дружка
С громким лаем мчатся.
Вместе будет веселей.
Сколько же всего друзей?
(Пять.)

2

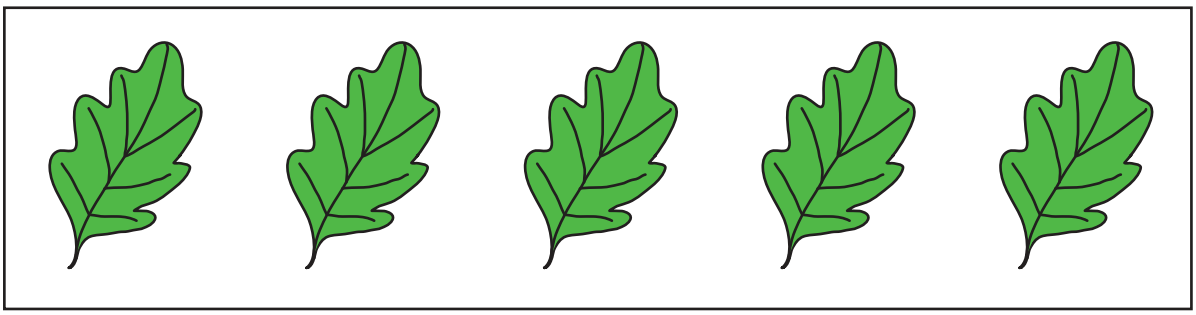

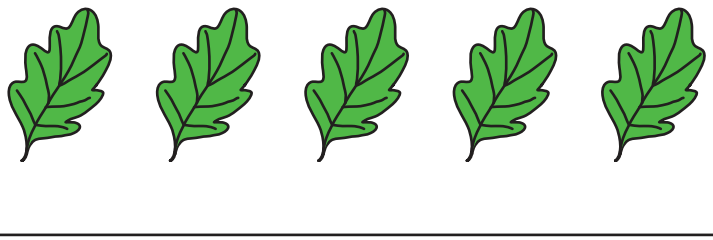

Напиши в квадрате, сколько листочков в каждом прямоугольнике.

3 Дорисуй каждому цыпленку зернышки так, чтобы у всех цыплят их стало поровну, по пять. Напиши в пустой клетке, сколько зернышек ты нарисовал(а). Прочитай записи.

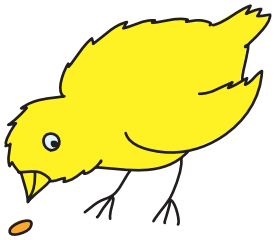

1 + ☐ = 5

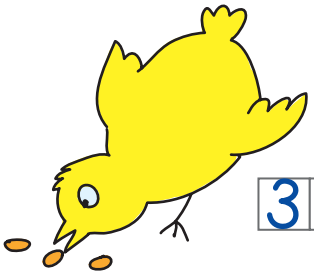

3 + ☐ = 5

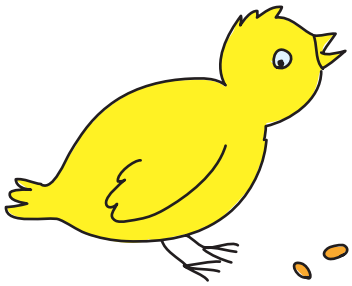

2 + ☐ = 5

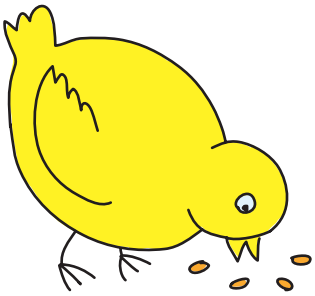

4 + ☐ = 5

4

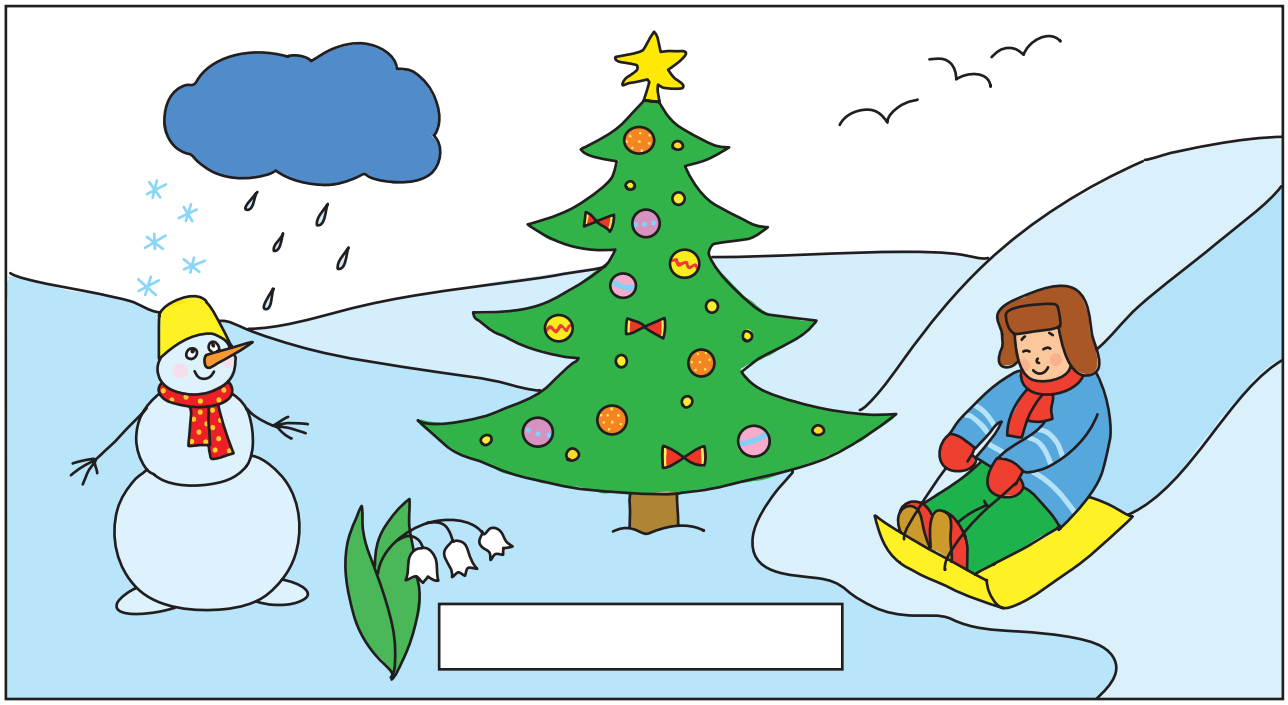

Нарисуй в прямоугольнике столько кружков, сколько найдешь несоответствий в картине «Осень».

Занятие 10

1

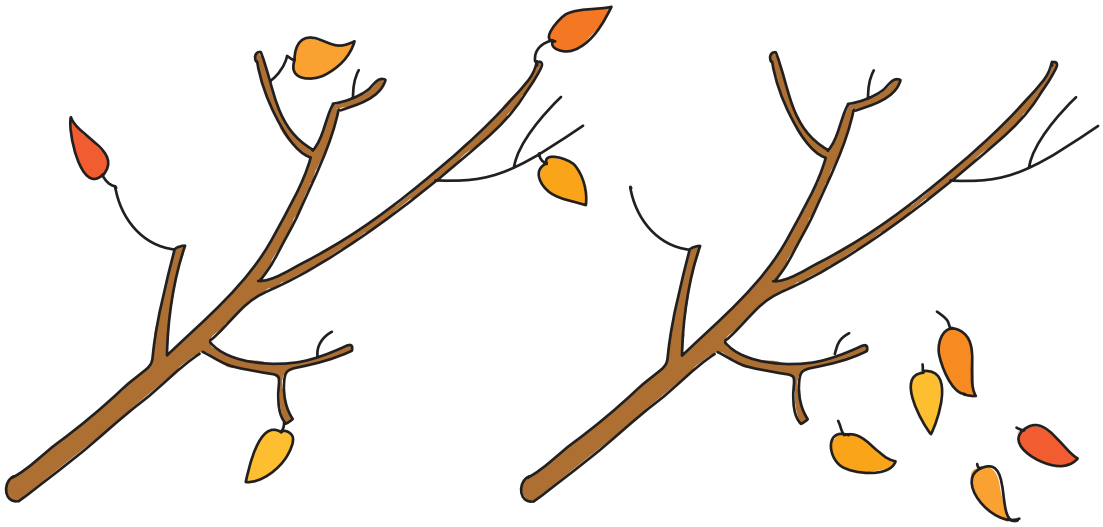

Послушай стихотворение. Составь задачу про листочки и запиши ее решение.

Пять листочков на ветке качались,
Ветер подул, и они оторвались.

2

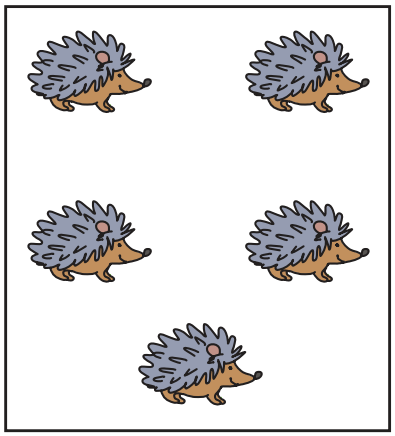

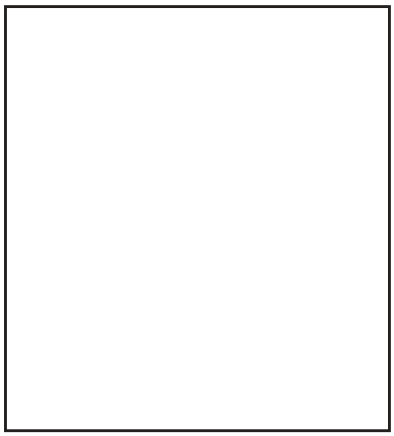

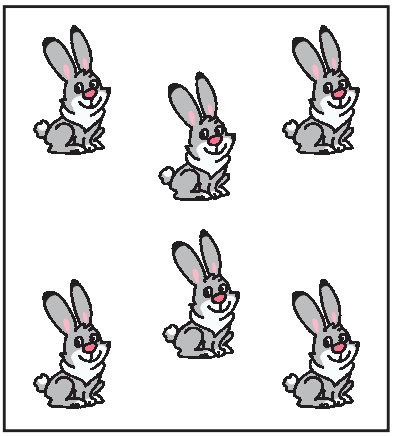

Соедини каждую картинку с соответствующей цифрой.

6 4 5 5 0 3 5 4 6

3

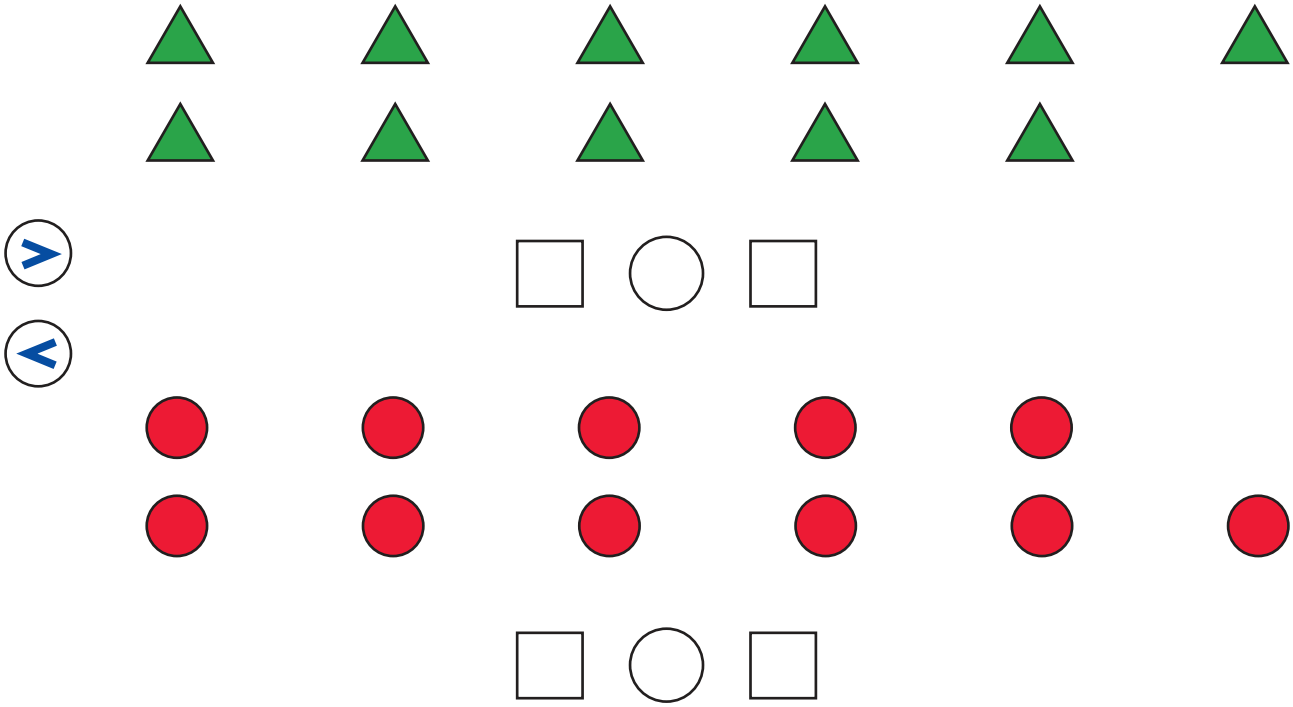

Напиши в первом квадрате, сколько треугольников в верхнем ряду, во втором — сколько в нижнем ряду, в кружке напиши соответствующий знак. Аналогично с кругами.

4

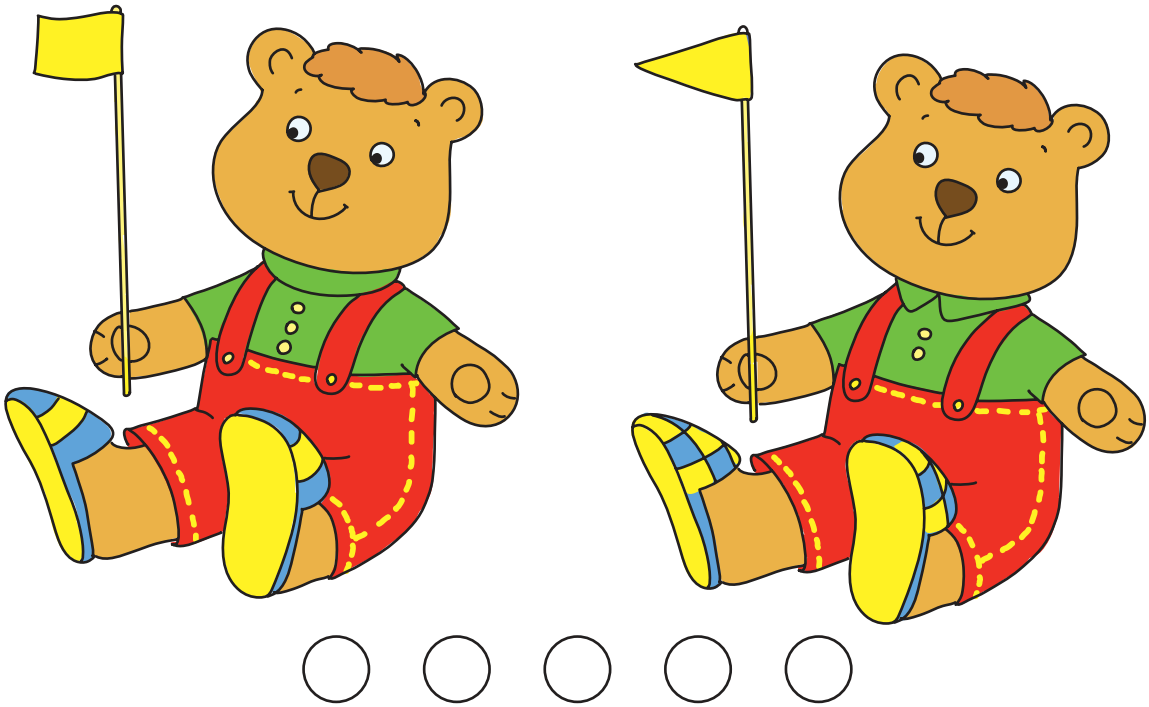

Закрась столько кружков, сколько найдешь отличий между мишками.

Занятие 11

1

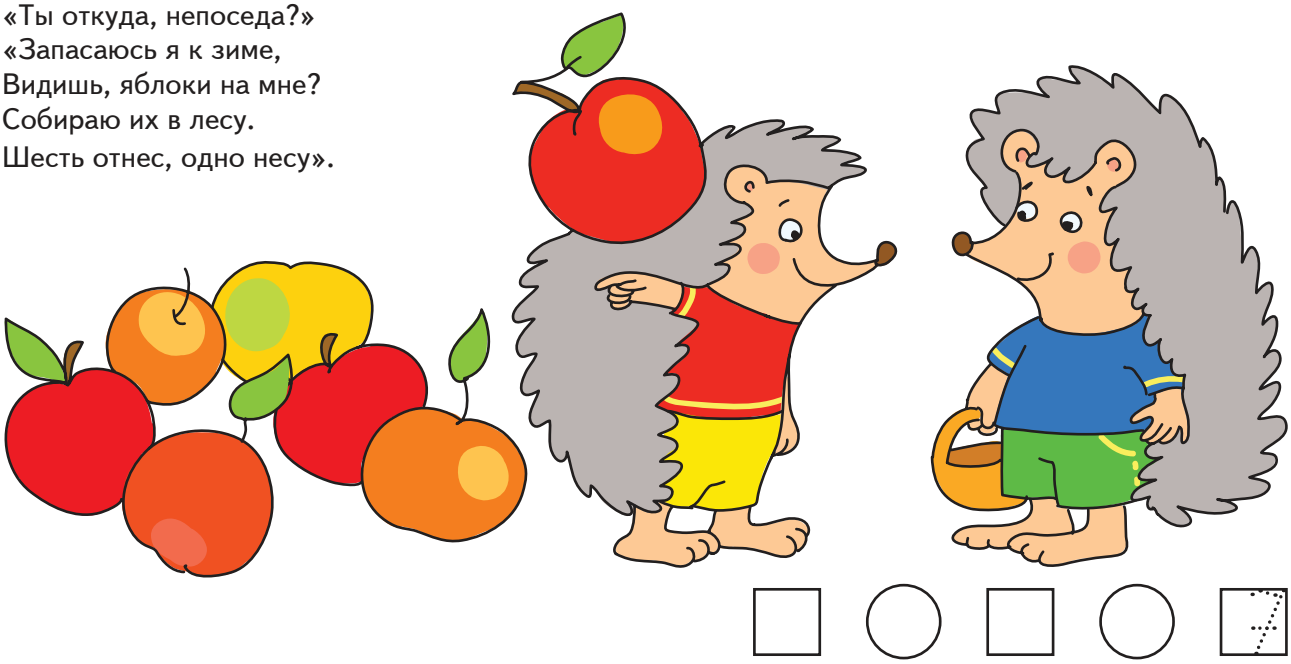

Послушай стихотворение. Составь задачу про яблоки, которые носил ежик, и запиши ее решение.

Еж спросил ежа-соседа:
«Ты откуда, непоседа?»
«Запасаюсь я к зиме,
Видишь, яблоки на мне?
Собираю их в лесу.
Шесть отнес, одно несу».

2

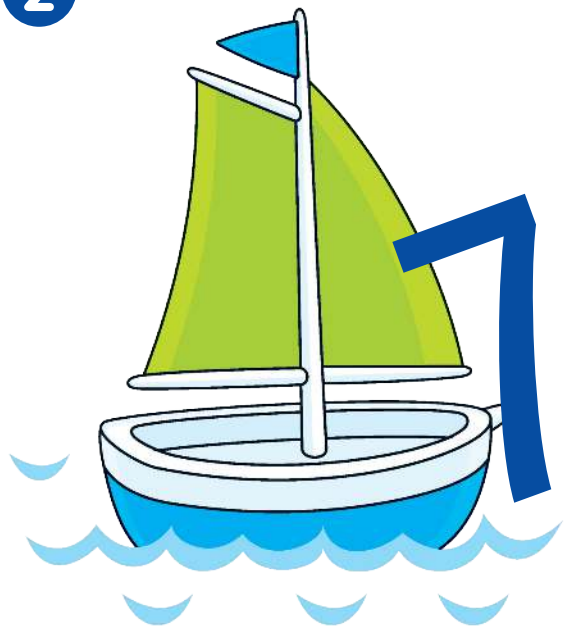

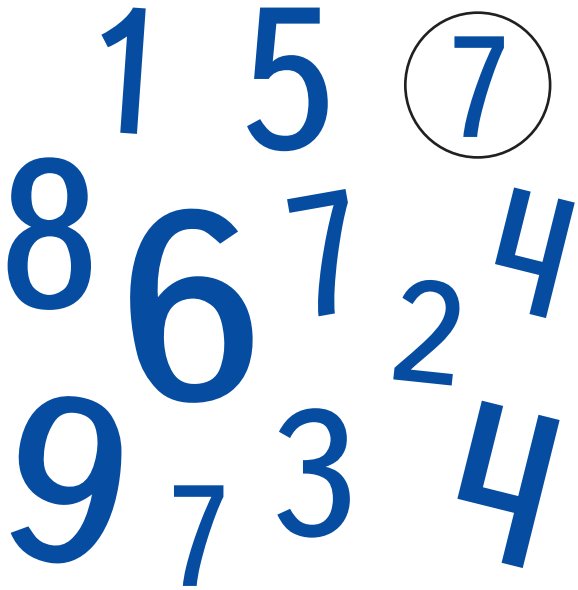

Обведи справа цифры 7. Обведи цифры 7 по точкам и напиши их в каждой клетке.

3

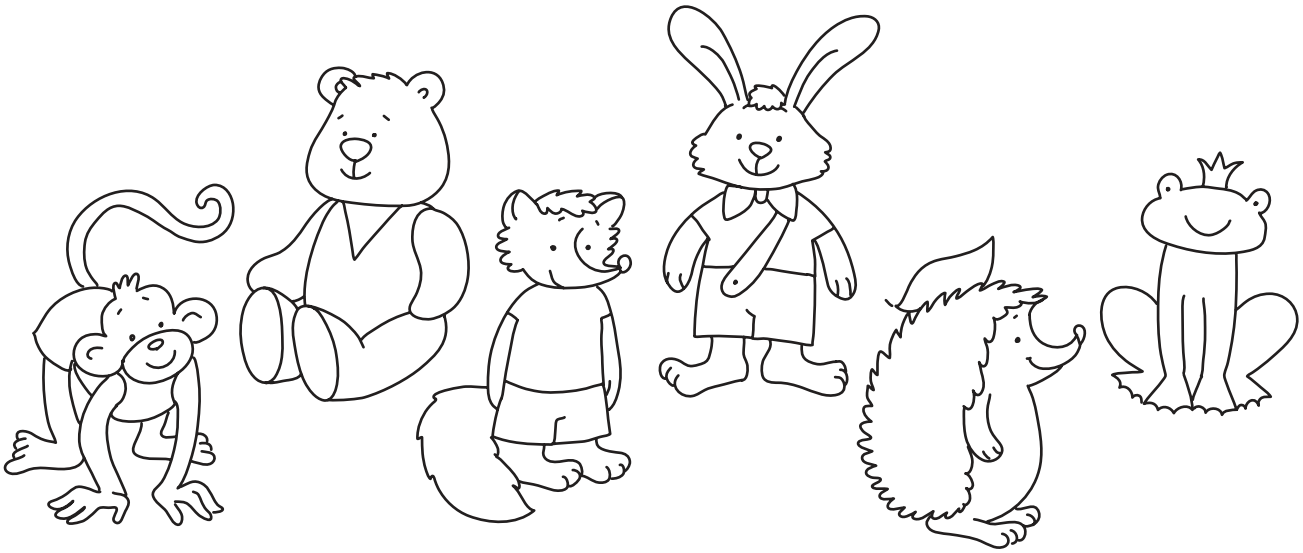

Раскрась оранжевым карандашом игрушку, которая на третьем по счету месте, коричневым — на втором, зеленым — на шестом. Сколько всего игрушек?

4

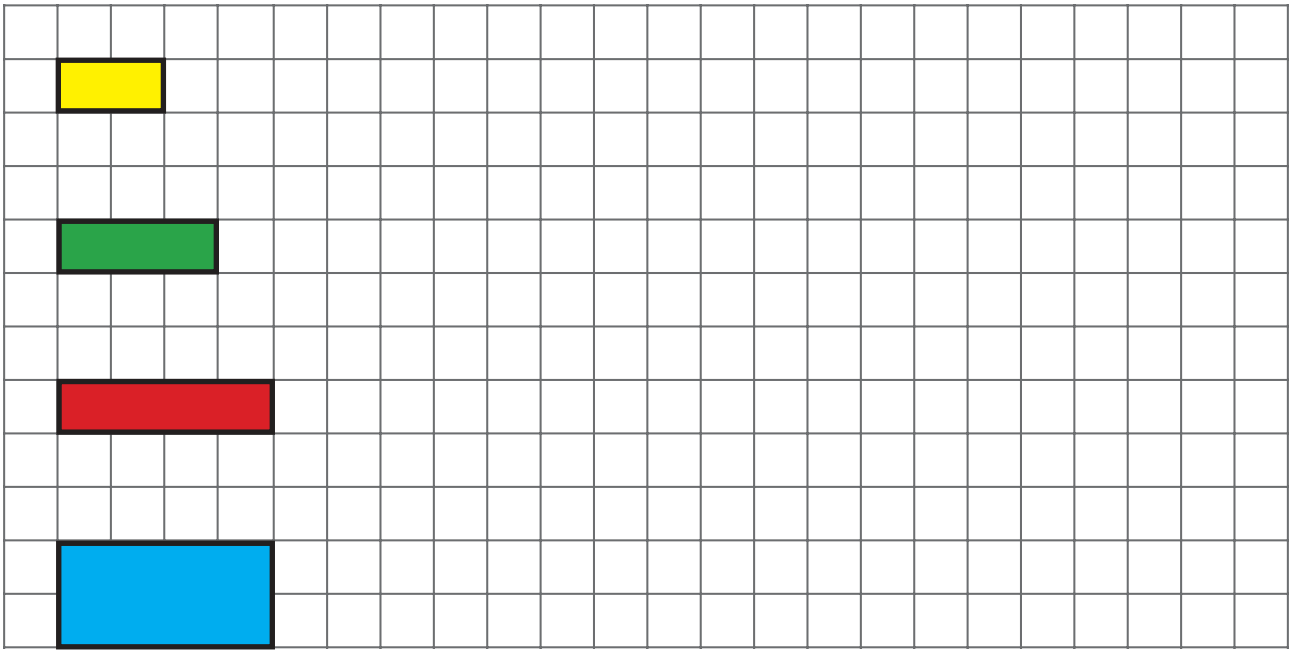

Нарисуй прямоугольники по образцу, продолжив каждый ряд до конца строчки.

Занятие 12

1

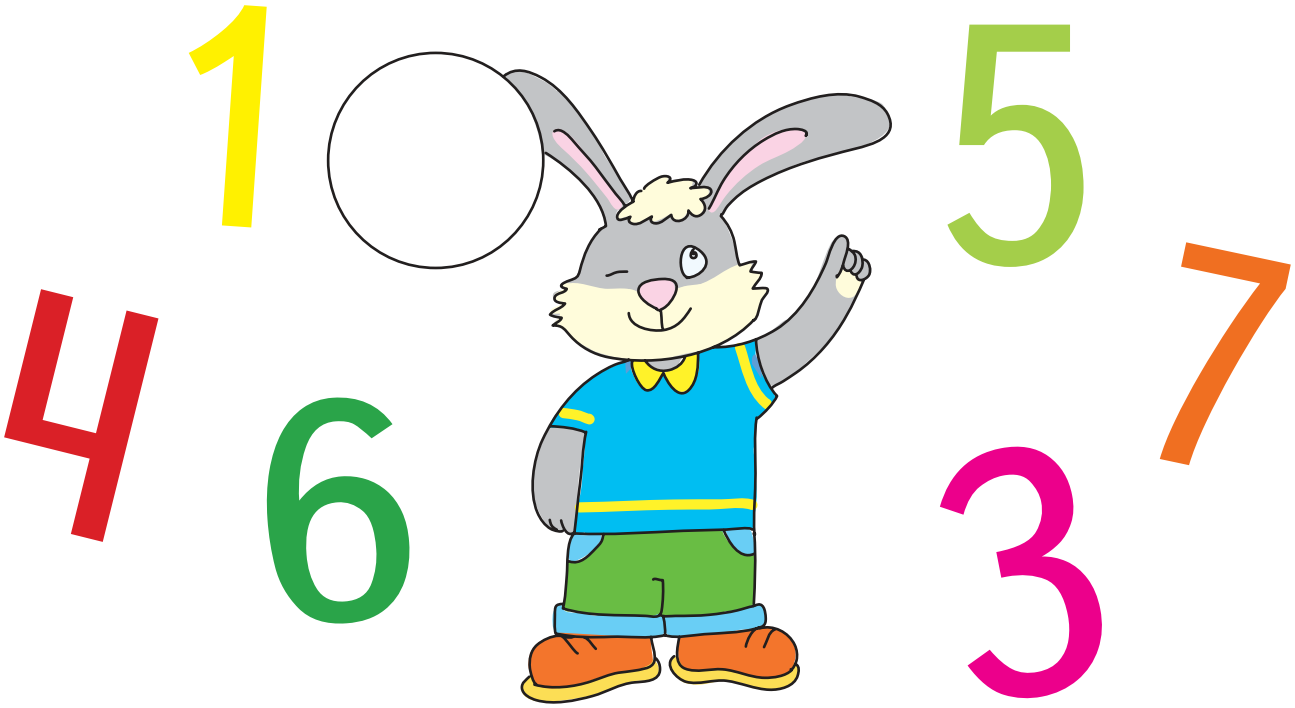

Напиши в кружке задуманное зайкой число, которое на один больше шести.

2 Дорисуй на каждой веточке ягоды смородины, чтобы их стало по семь. Напиши, сколько ягод ты дорисовал(а). Прочитай записи.

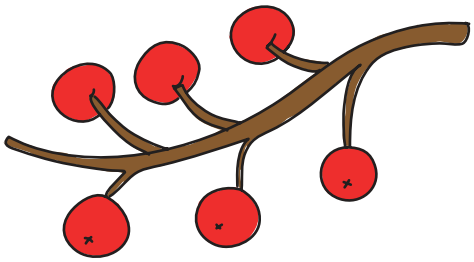

6 + ___ = 7

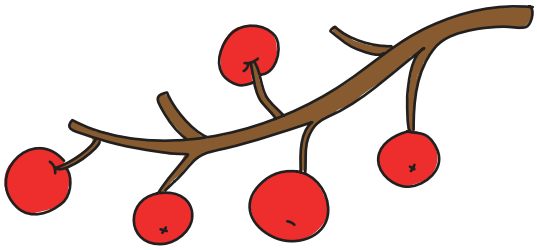

5 + ___ = 7

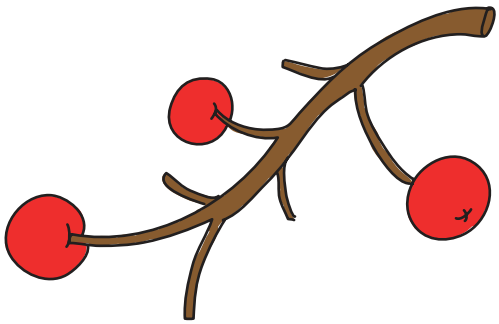

3 + ___ = 7

3

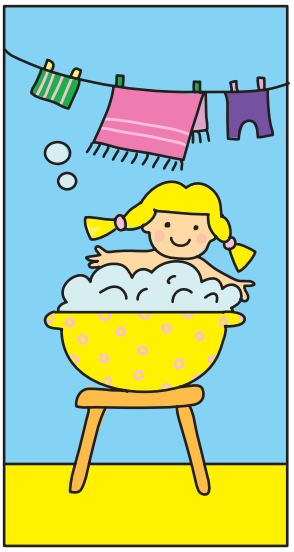

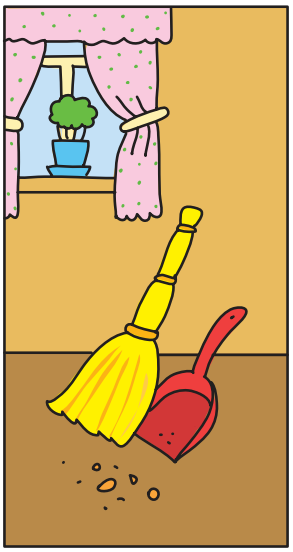

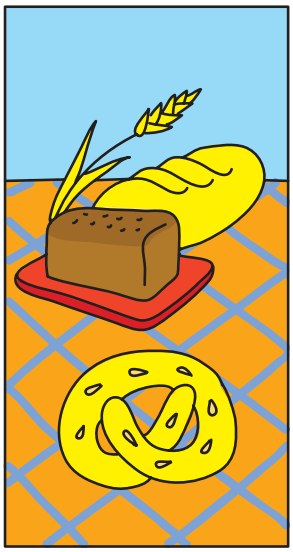

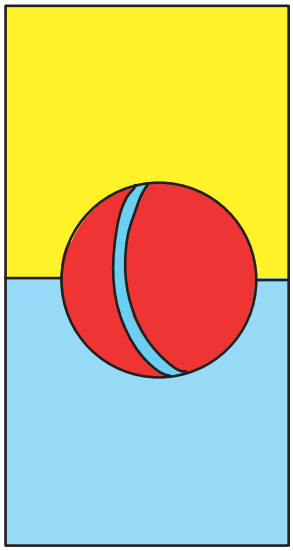

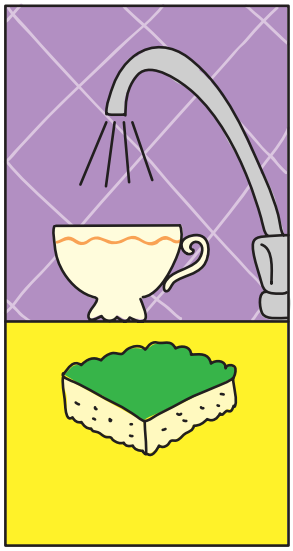

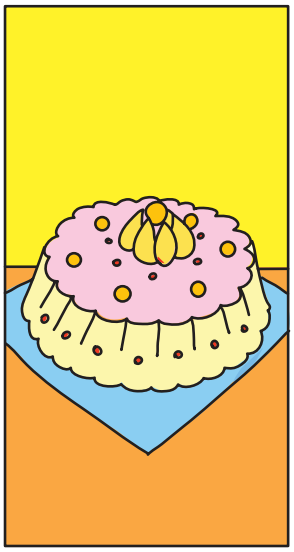

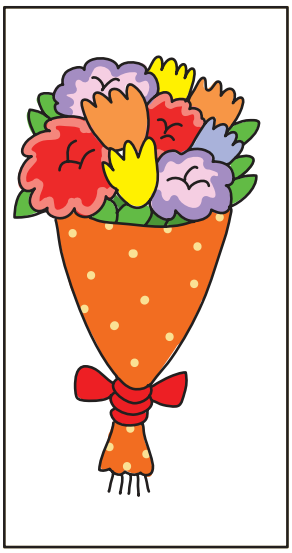

Напиши в каждом квадрате цифры, обозначающие дни недели по порядку. Скажи, в какой день недели девочка стирала, подметала, пекла калач, искала мяч, мыла чашки, купила торт, позвала подружек на день рождения. Сколько дней в неделе?

Занятие 13

1

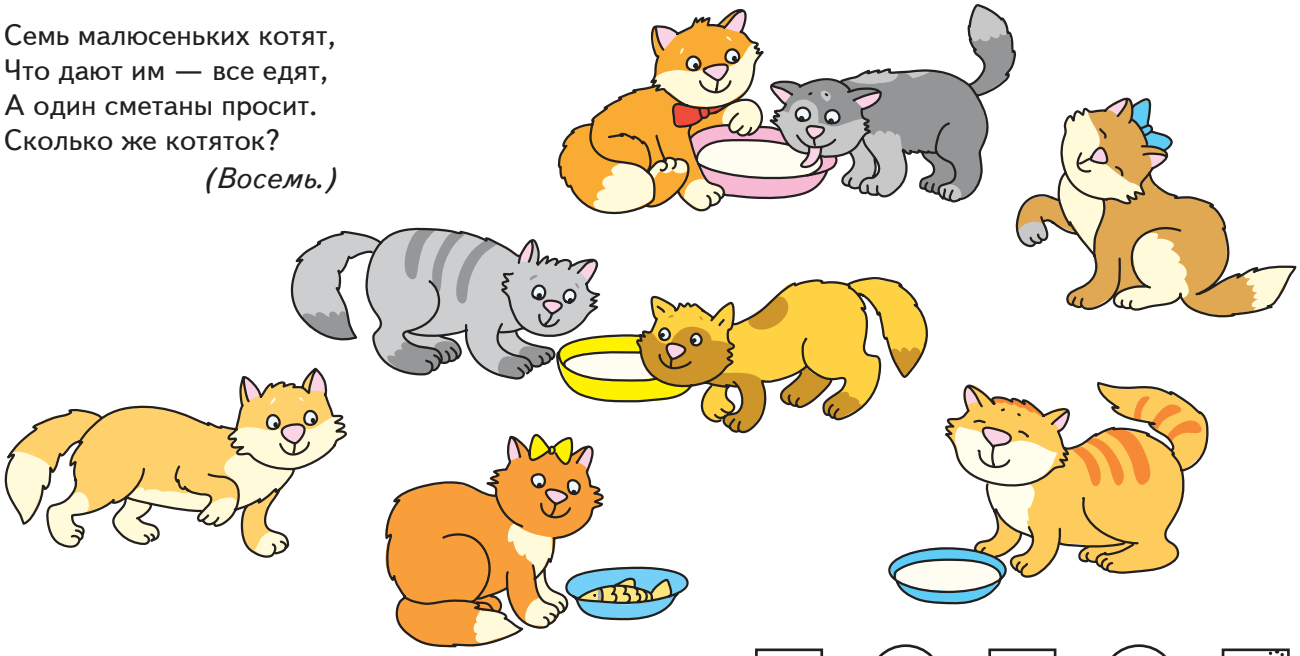

Отгадай загадку. Напиши, как получилось число восемь.

Семь малюсеньких котят,
Что дают им — все едят,
А один сметаны просит.
Сколько же котяток?
(Восемь.)

2

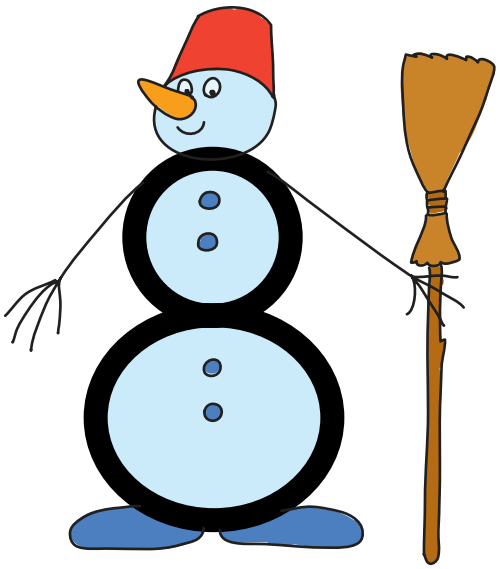

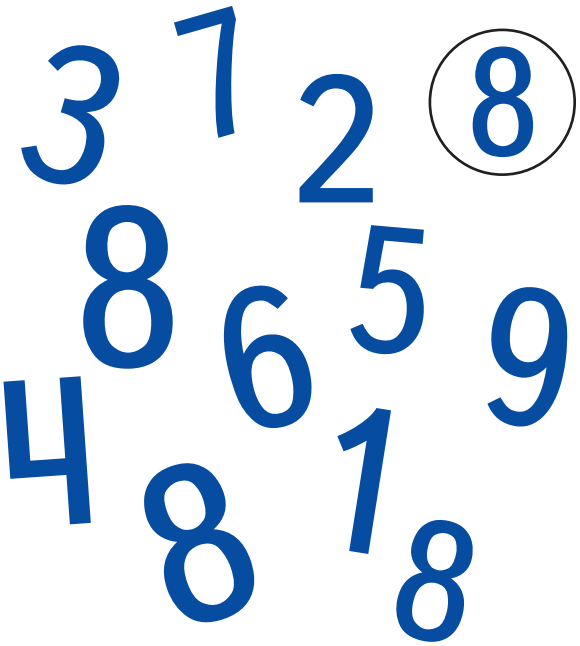

Обведи справа цифры 8. Обведи цифры 8 по точкам и напиши их в каждой клетке.

3 Напиши пропущенные знаки. Прочитай записи.

3 ○ ч = 7

7 ○ ○ = 6

7 ○ ○ = 8

4

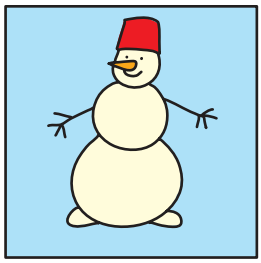

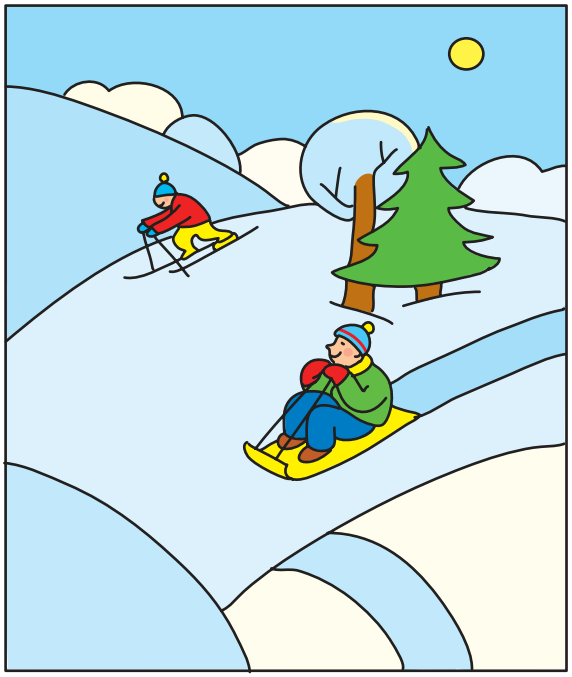

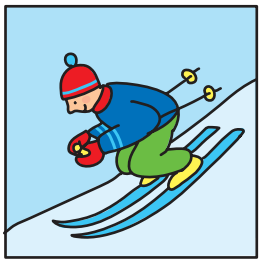

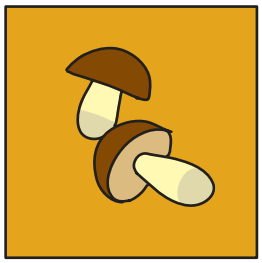

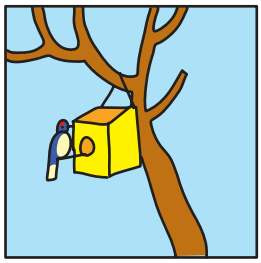

Соедини маленькие картинки с большой так, чтобы они относились к изображенному на ней времени года.

Занятие 14

1

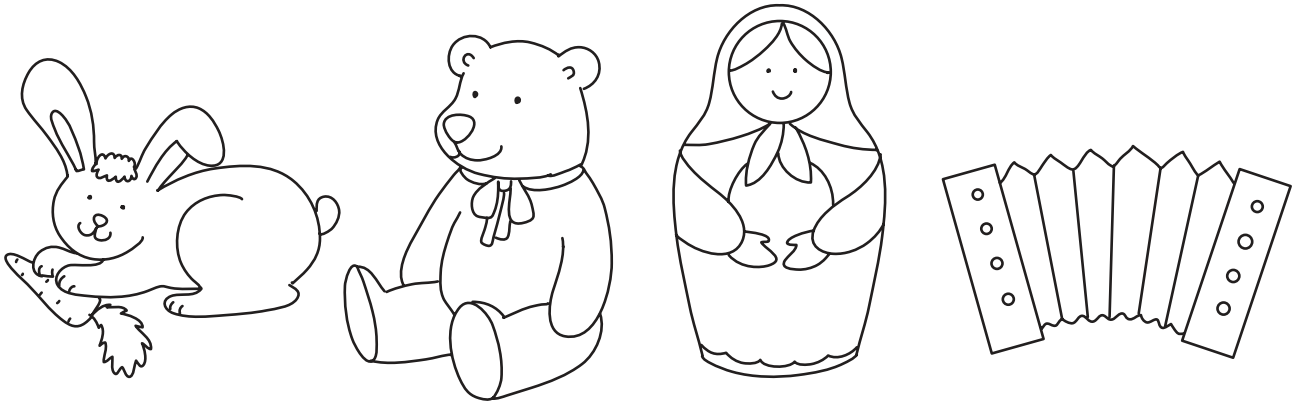

Напиши в квадрате под каждой картинкой цифры по порядку. Раскрась третью, пятую по счету игрушку.

2

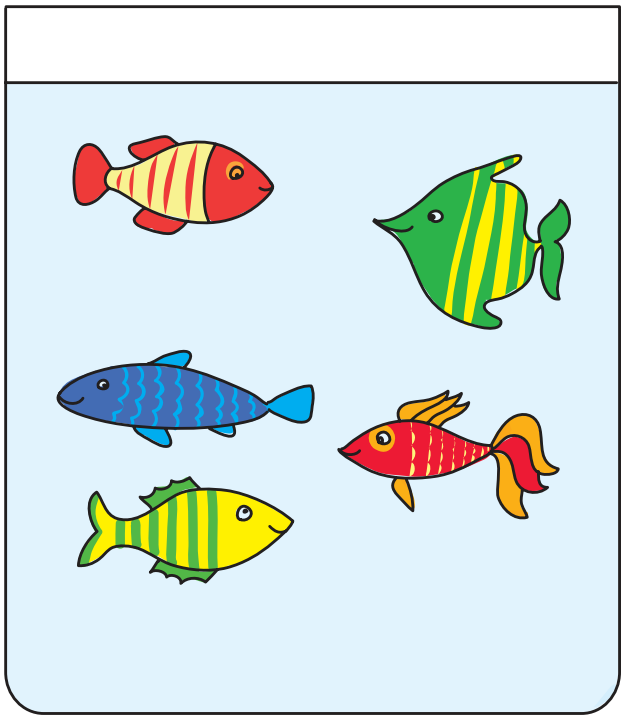

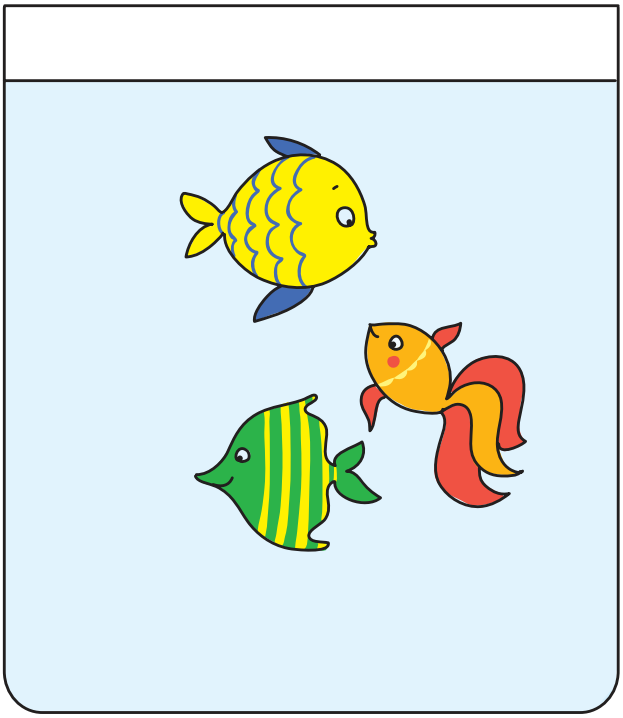

Дорисуй рыбок в аквариумах, чтобы в каждом их стало по восемь. Напиши, сколько рыбок ты дорисовал(а). Прочитай записи.

5 + ☐ = 8

3 + ☐ = 8